द्वितीय योगात्मक आकलन SA-2		
विषय – गणित	कक्षा – 1	दिनांक – .....
नाम –	रोल नं0 –	प्राप्त ग्रेड –

1.

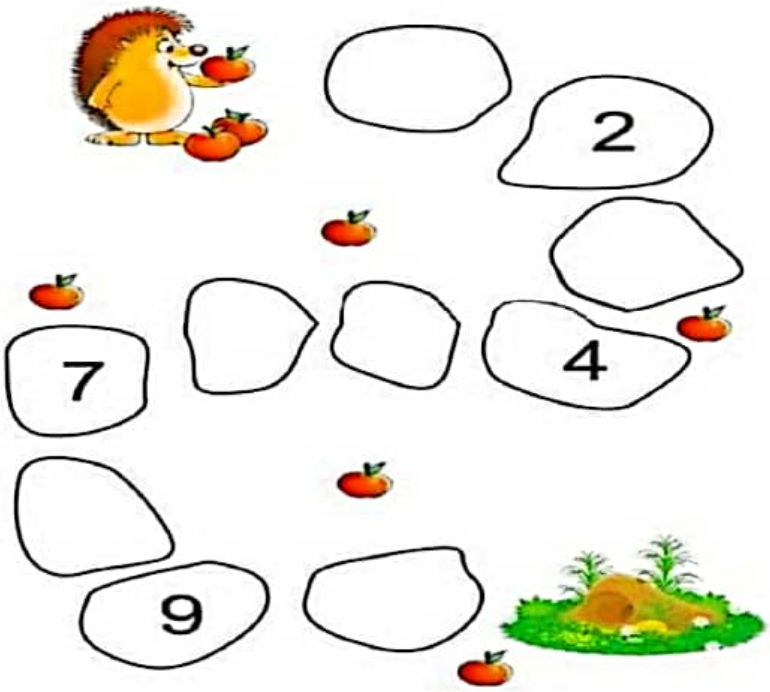

खाली घेरे में अंकों (1 से 10 तक) में से भरिए –

2. गिनकर संख्या लिखो –

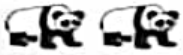		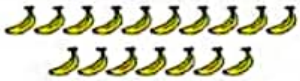	
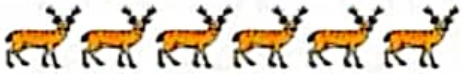		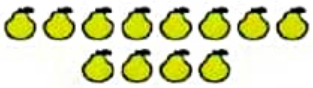	
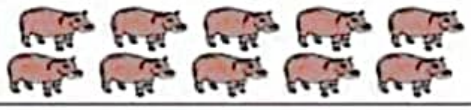		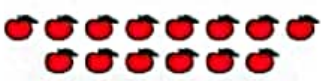	
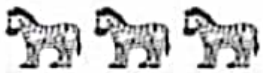		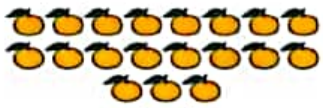	
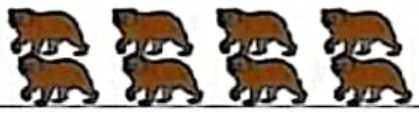		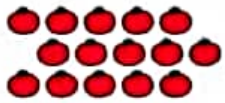	

Scanned with OKEN Scanner

3.

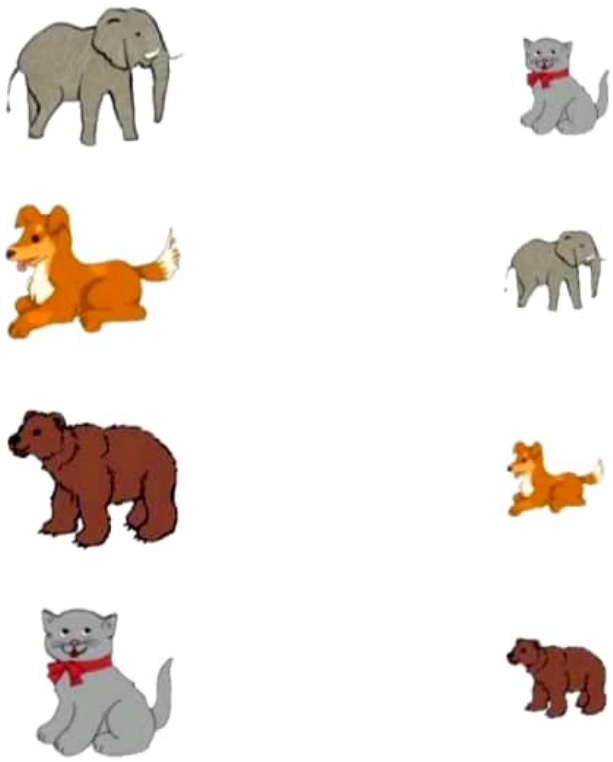

बड़े आकार वाले जन्तु का उसके जैसे छोटे आकार वाले जन्तु से मिलान कीजिए ।

4.

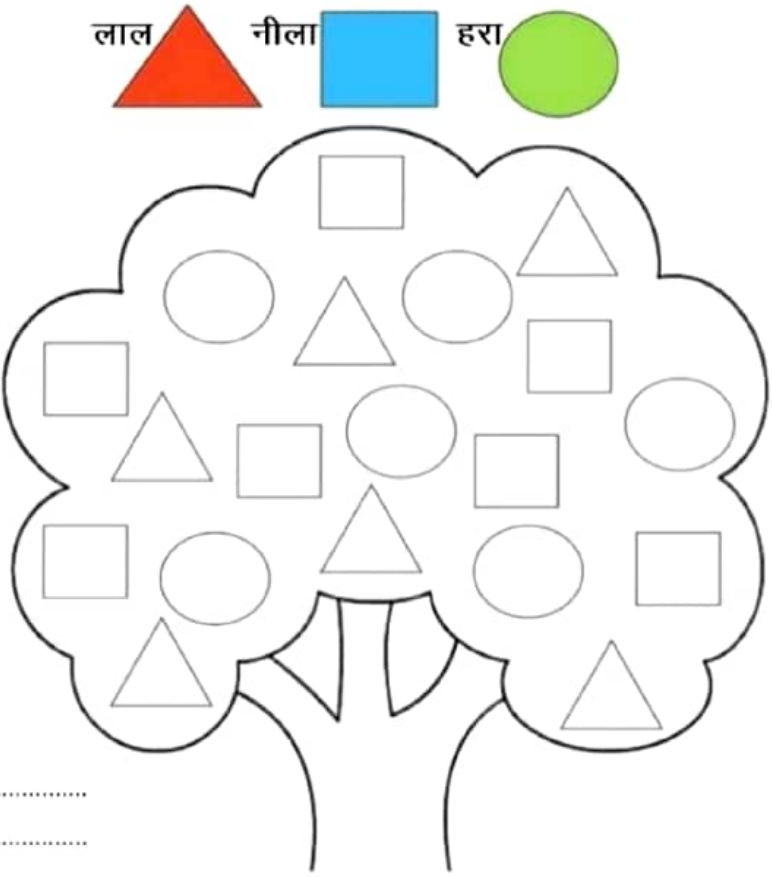

आकृति पहचानकर रंग भरिए –

अध्यापक टिप्पणी

.....

.....

Scanned with OKEN Scanner